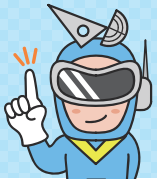

なんじ なんぷん

ただしい とけいを こたえましょう 1（2）

ねん　　くみ　なまえ

1 10じ5ふんの とけいは どれですか。

あ

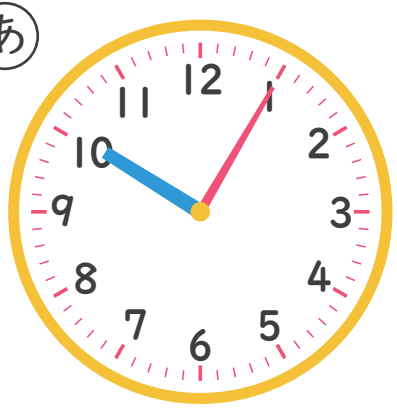

い

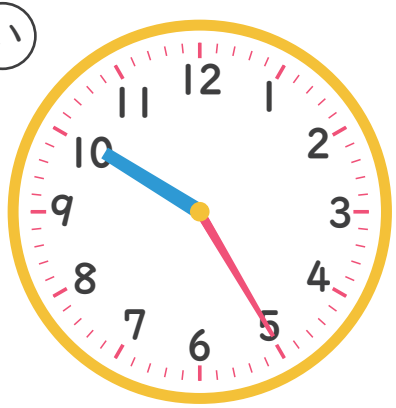

う

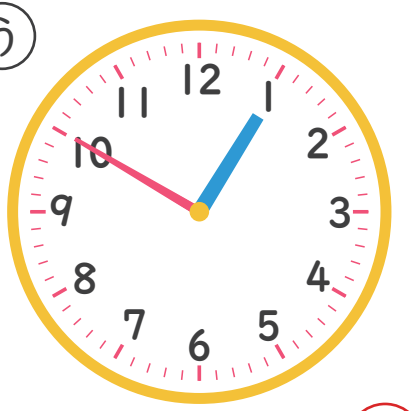

こたえ　あ

2 4じ40ぷんの とけいは どれですか。

あ

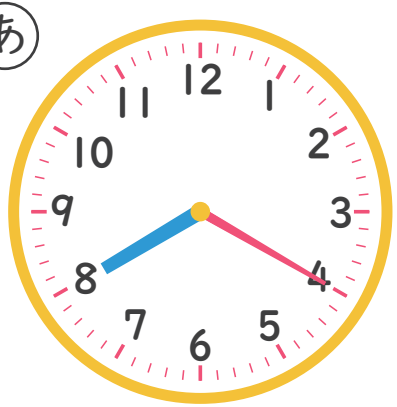

い

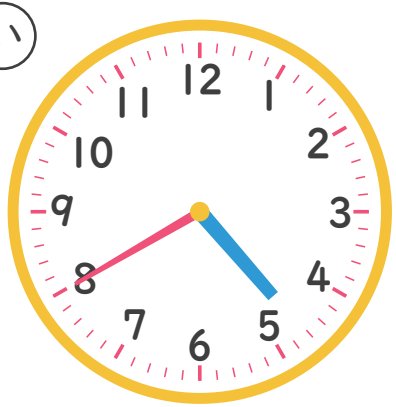

う

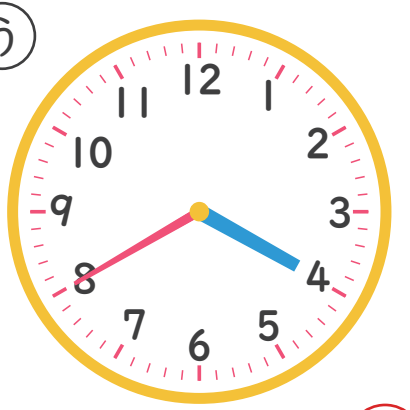

こたえ　い